Aşağıdaki birlerden en uzun olanı boyayın.

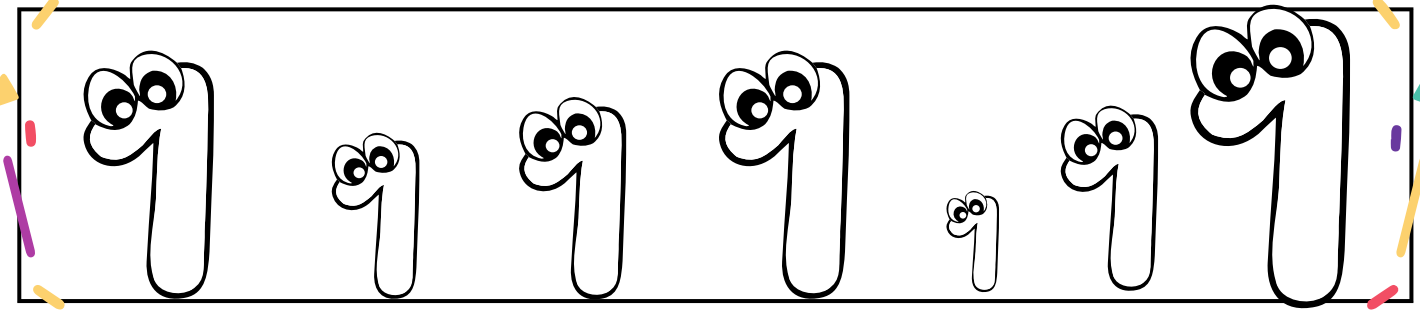

Aşağıdaki sekizlerden en kısa olanı boyayın.

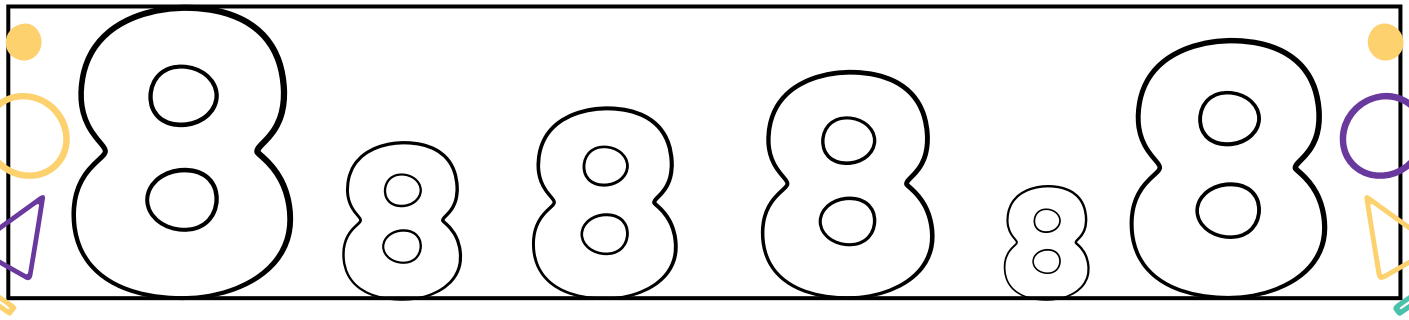

Aşağıdaki dörtlerden en uzun olanı boyayın.

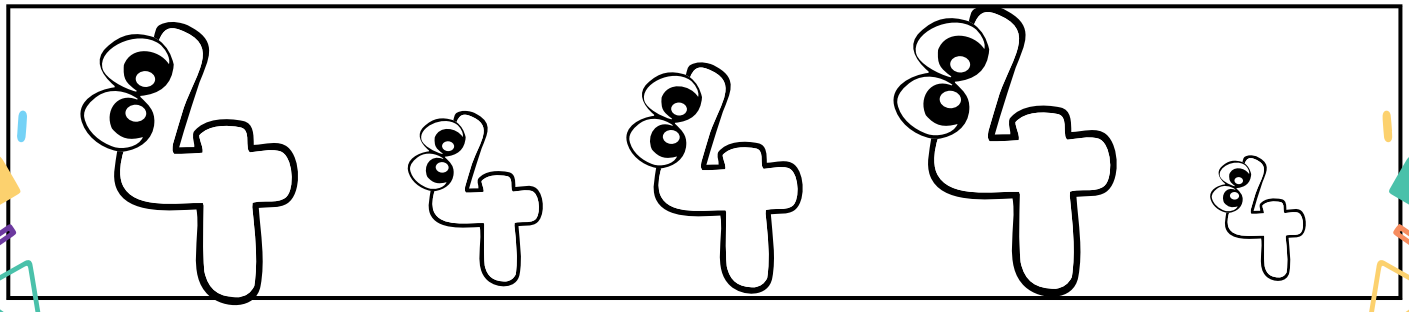

Aşağıdaki ikilerden en kısa olanı boyayın.

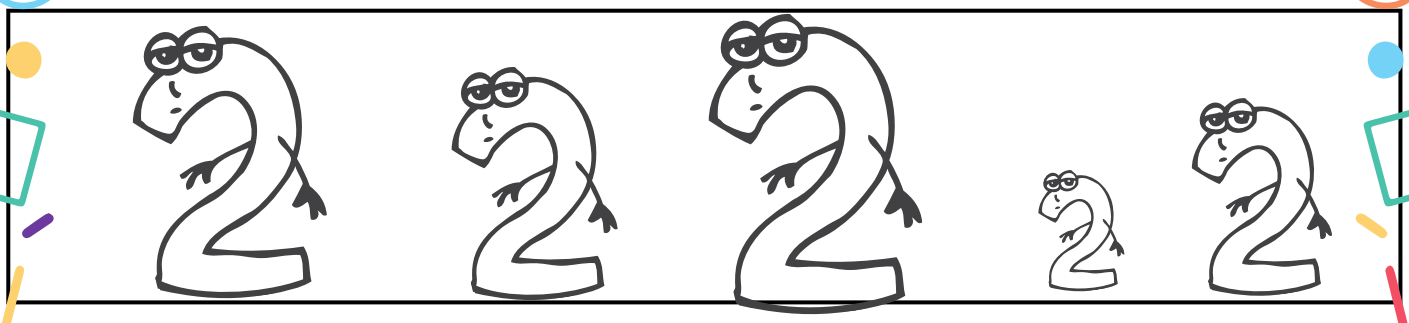

PINARIN ETKİNLİKLERİ